При переході вулиці у невстановленому місці дитина була вдарена бампером автомобіля у лівий бік. Доставлена до лікарні, де при огляді виявлений кровоподтік на лівій половині грудної клітини, різка болючість при пальпації, при спробі здавити грудну клітину відчувається хруст. Які кістки можуть бути пошкоджені?

A.Ключиця

B.Грудні хребці

C.Ребра

D.Лопатка

E.Тазова кістка

Відповідь С. Ребра

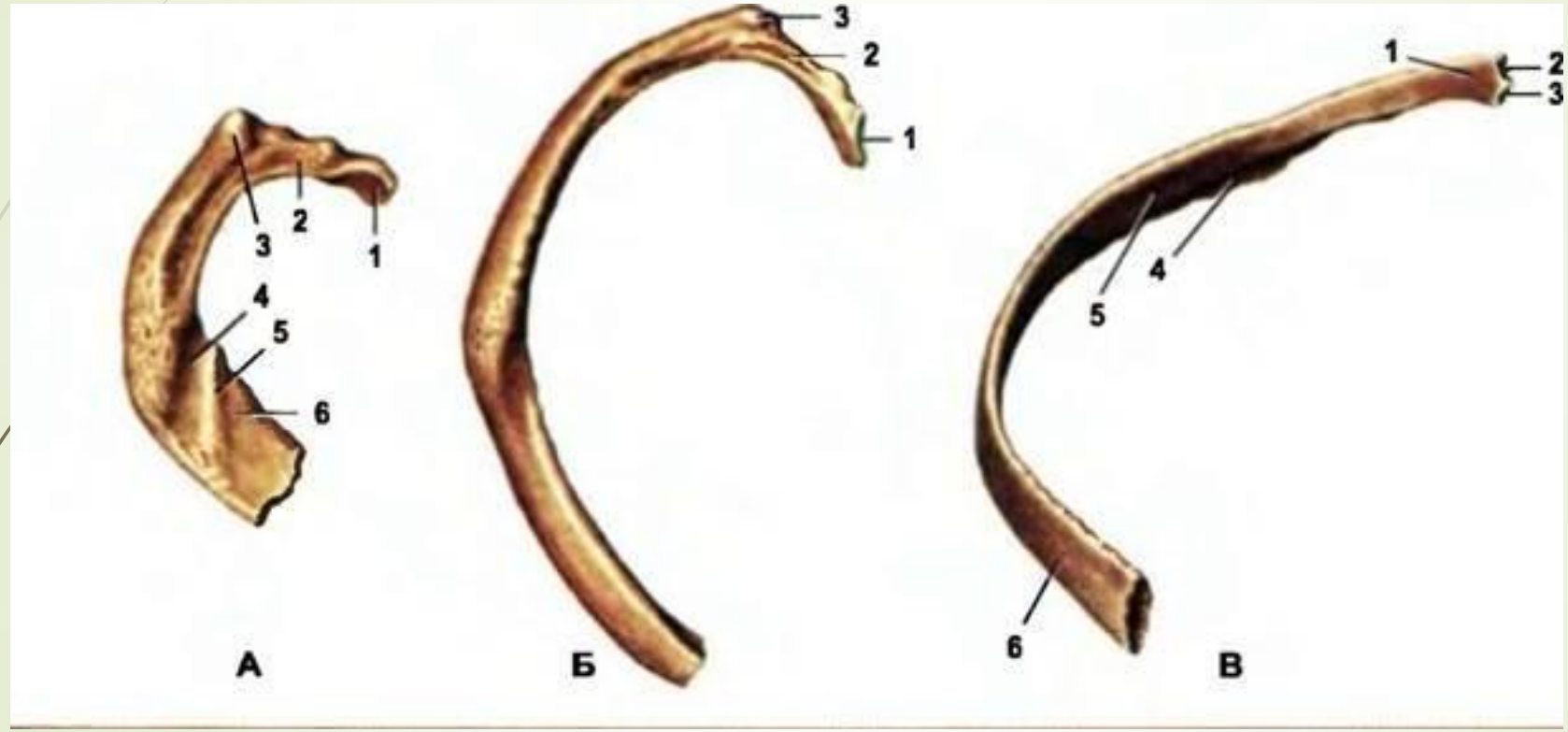

В якій із кісток скелету раніше ніж в інших з’являється первинна точка окостеніння?

A. Плечова кістка
B. Лопатка
C. Ключиця
D. Стегнова кістка
E. Великогомілкова кістка

Відповідь С.Ключиця

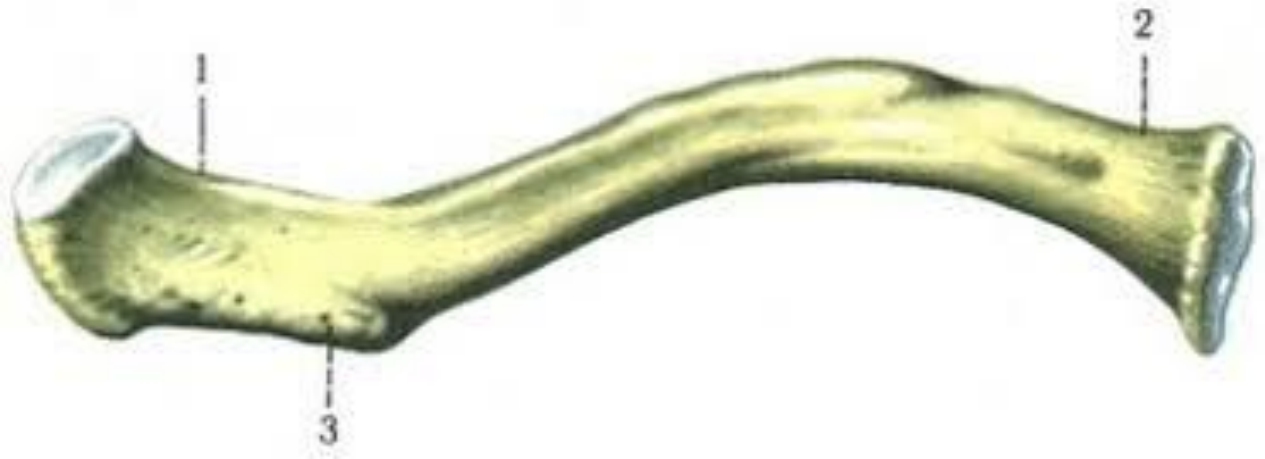

У чоловіка в результаті удару в ділянці нижнього кута лопатки справа встановлені переломи ребер. Які ребра отримали пошкодження?

A.VI-VII

B.VIII-IX

C.X-XI

D.XII

E.I-III

Відповідь А.VI-VII

- Важливим топографічним орієнтиром тіла людини є реберна дуга. Хрящами яких ребер вона утворена?

- A.З 1 по 7
- B.З 7 по 10
- C.З 1 по 12
- D.З 11 по 12
- E. Тільки 12

В.З 7 по 10

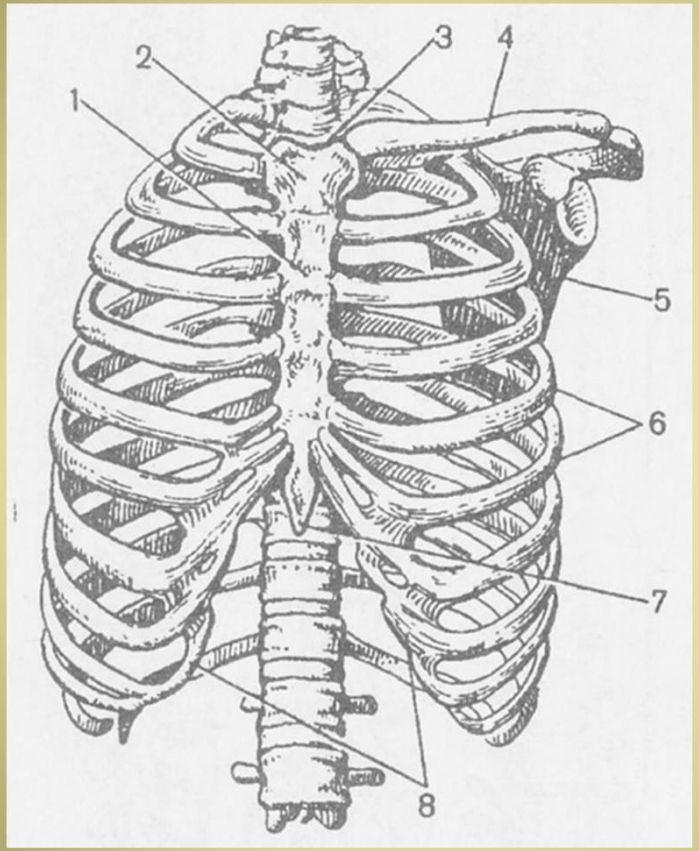

Рис. 87. Грудна клітка. Вигляд спереду: 1 —- тіло грудини; 2 — рукоятка грудини; 3 — верхня апертура грудної клітки; 4 — ключиця; 5 — лопатка; 6 — ребра; 7 — мечоподібний відросток грудини; 8 — реберна дуга.

- При рентгенологічному обстеженні у дитини 7 років виявлено шийне ребро. Це:

- A.Патологія
- B.Вада розвитку
- C.Норма
- D.Варіант розвитку
- E.Посттравматичне утворення

- В.Вада розвитку

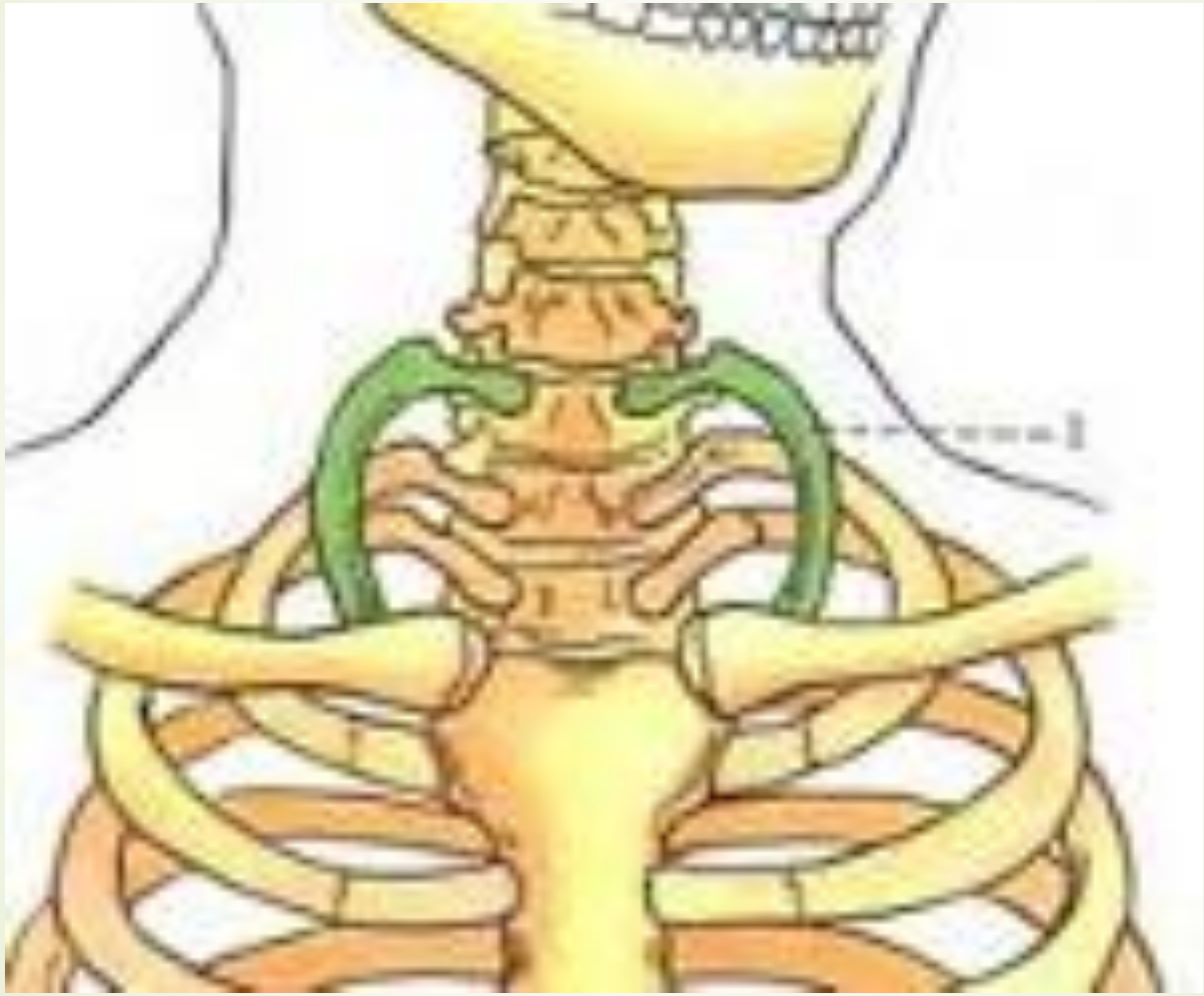

- Хворий при ДТП отримав травму в області ручки грудини. При пальпації відзначається хворобливість, припухлість Ушкодження яких ребер з перерахованих можливо?

- A.I – II-III ребра
- B. I - II ребра
- C. II - III ребра
- D.IV ребра
- E.II - III - IV ребра

- В.I - II ребра

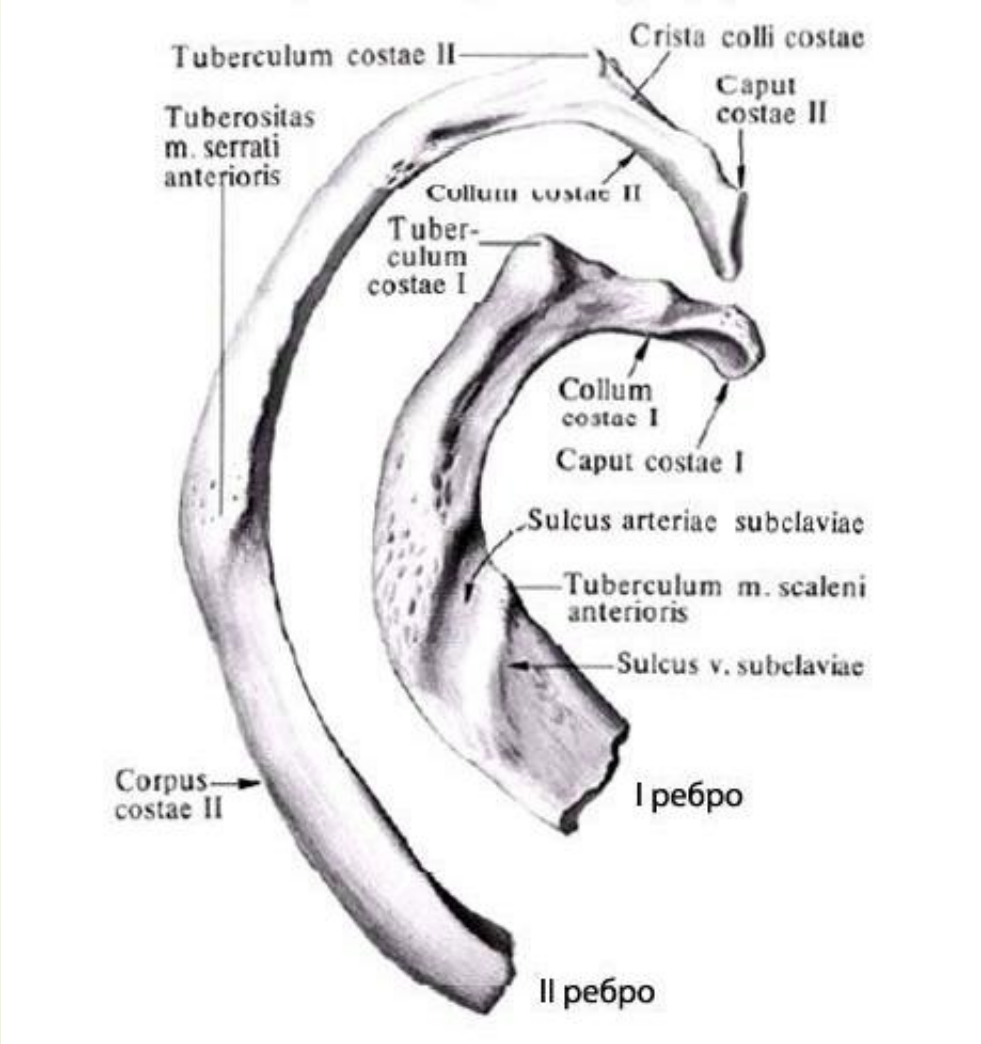
Tuberculum costae II
Crista colli costae
Caput costae II
Tuberositas m. serrati anterioris
Collum costae II
Tuber-culum costae I
Collum costae I
Caput costae I
Sulcus arteriae subclaviae
Tuberculum m. scaleni anterioris
Sulcus v. subclaviae
Corpus costae II
I ребро
II ребро

- Хворому потрібно провести діагностичну пункцію плевральної порожнини. В якому місці потрібно ввести пункцію голкою, щоб уникнути пошкодження міжреброві судин та нерва?

- A.По нижньому краю ребра
- B.По верхньому краю ребра
- C.Посередині міжребрового проміжку
- D. Через товщу ребра
- E.По нижньому краю 10 або 11 ребер

В.По верхньому краю ребра

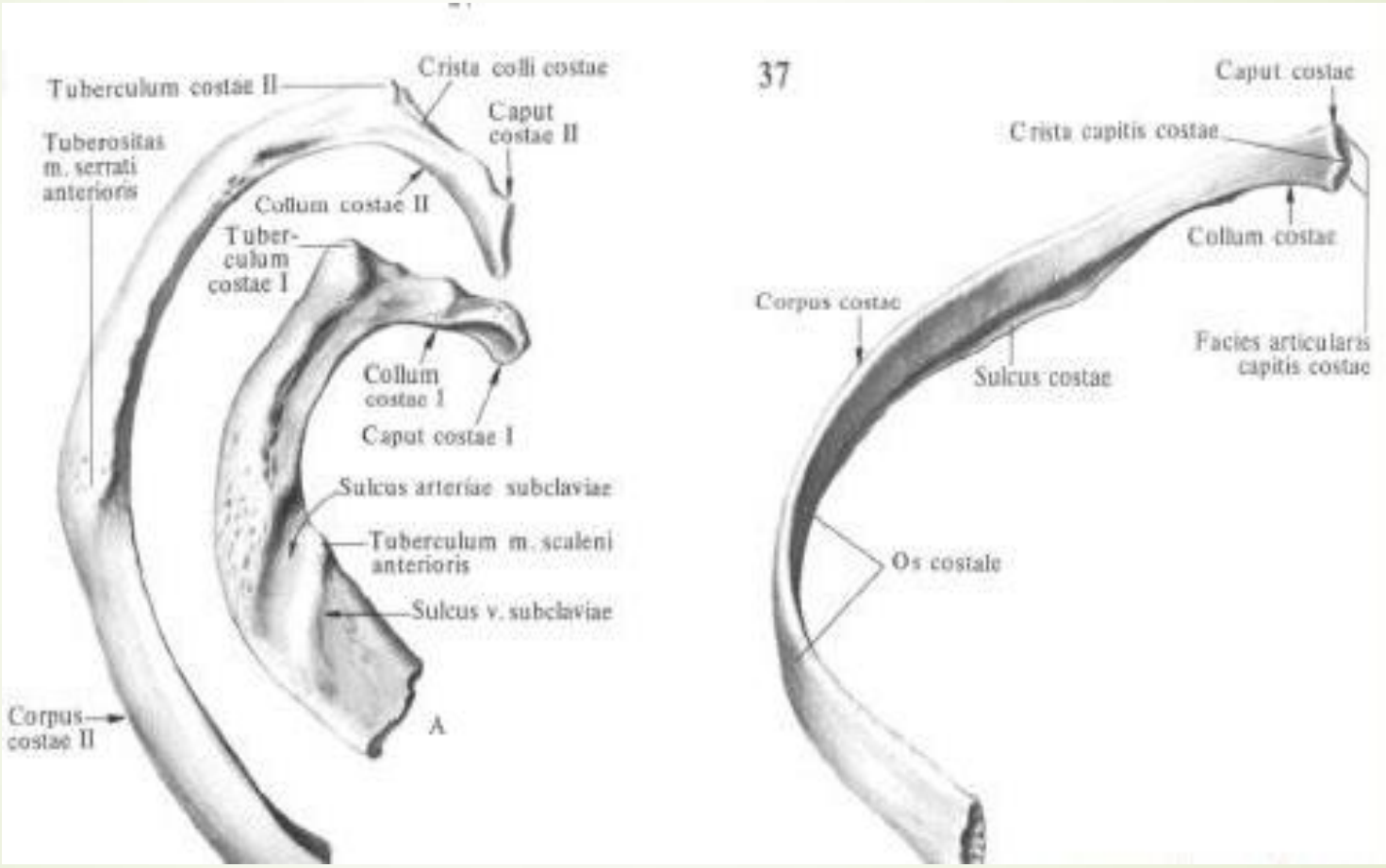

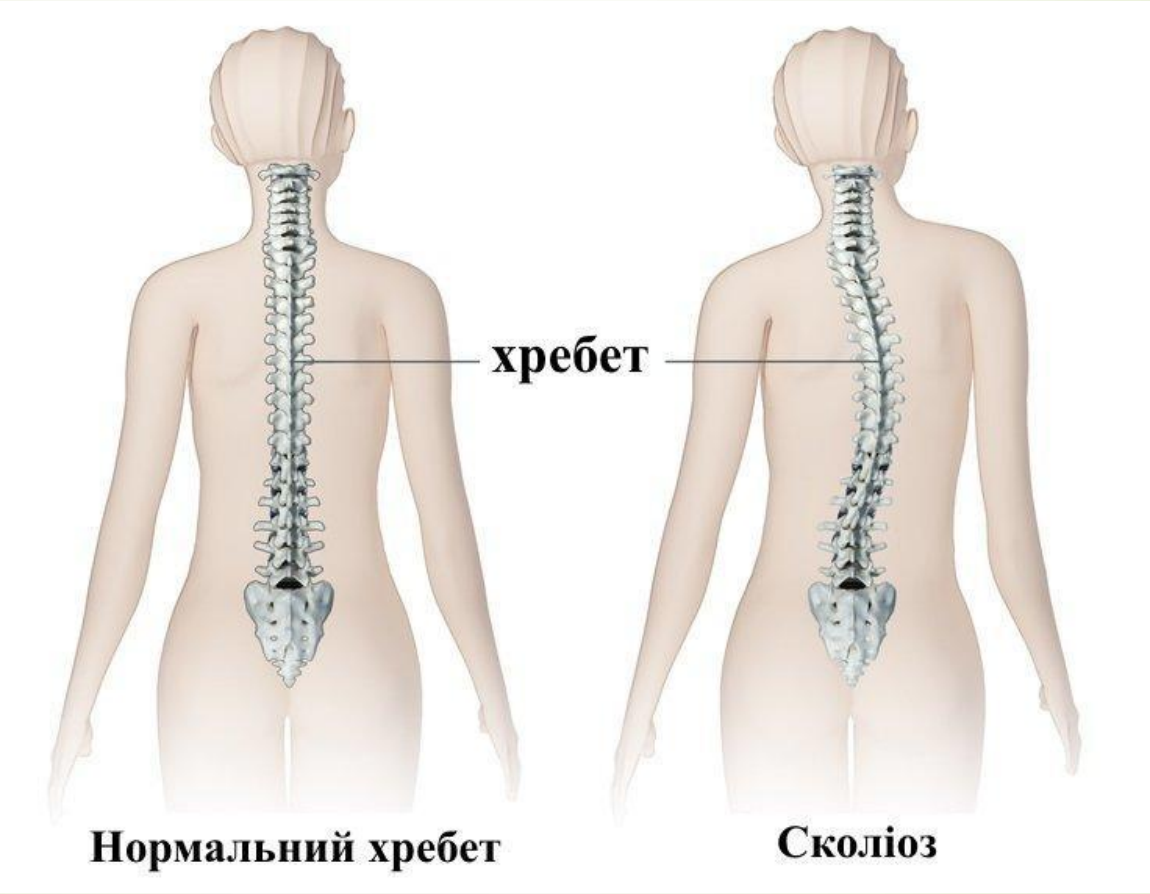

- Під час огляду дитини 10 років педіатр виявив у грудному відділі виражений вигин хребетного стовпа вліво. Який діагноз можна поставити пацієнтові?

- A.Грудний сколіоз
- B.Грудний лордоз
- C.Грудний кіфоз □
- D.Грудний кіфосколіоз □
- E.Грудний лордосколіоз

А. Грудний сколіоз

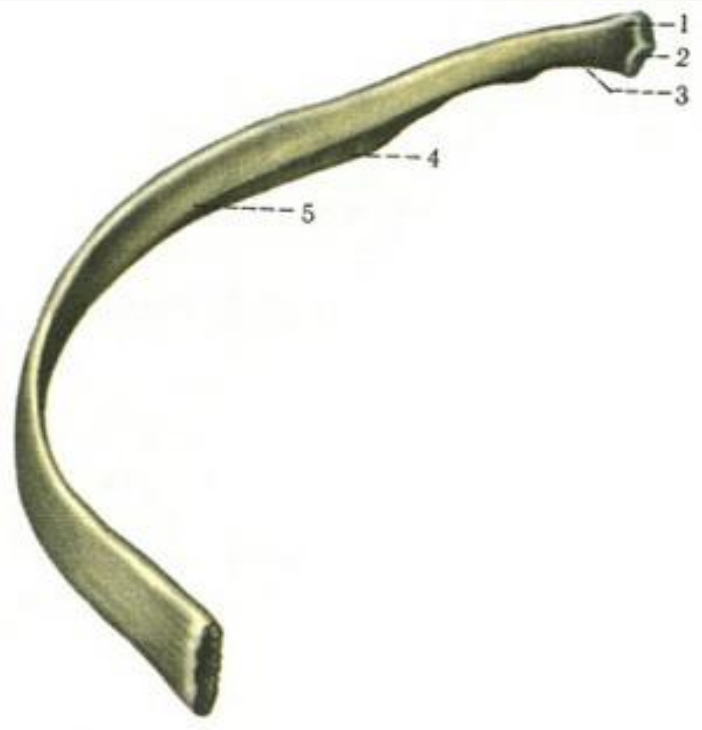

- Хвора 75 років після падіння на праву половину грудної клітки відзначає біль при подиху й обмацуванні грудної клітки. Визначається крововилив на правій половині грудної клітки. Про ушкодження яких кісток можна думати?

- A.Ліві ребра
- B.Праві ребра
- C.Грудні хребці
- D.Груднина
- E. Ключиця

В.Праві ребра

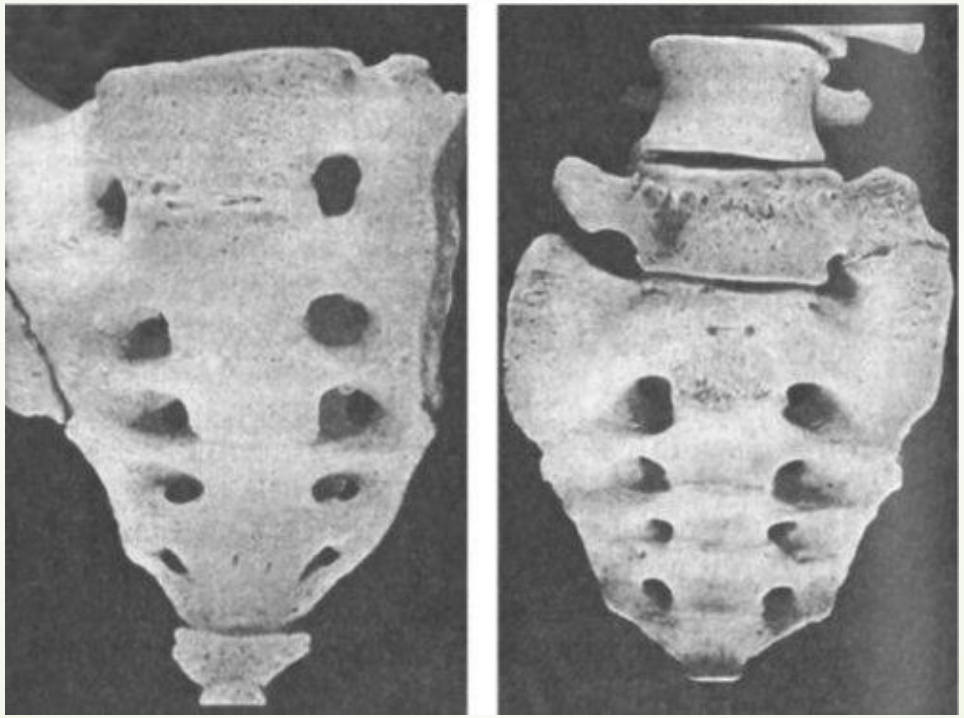

- У хворого 26 років на рентгенограммі виявлено аномалію скелета тулуба, яка характеризується наявністю міжхребцевого диску між S1 та S2. Це:

- A.Люмбалізація
- B.Сакралізація
- C.Асиміляція
- D.Маніфестація
- E.spina bifida

- А.Люмбалізація

- У потерпілого пошкодження cingulum membri superioris. При рентгенологічному дослідженні виявлено перелом tuberculum conoideum. До якої кістки відноситься анатомічне утворення ?

- A.Clavicula
- B.Sternum
- C.Humerus
- D.Scapula
- E.Costa

A.Clavicula

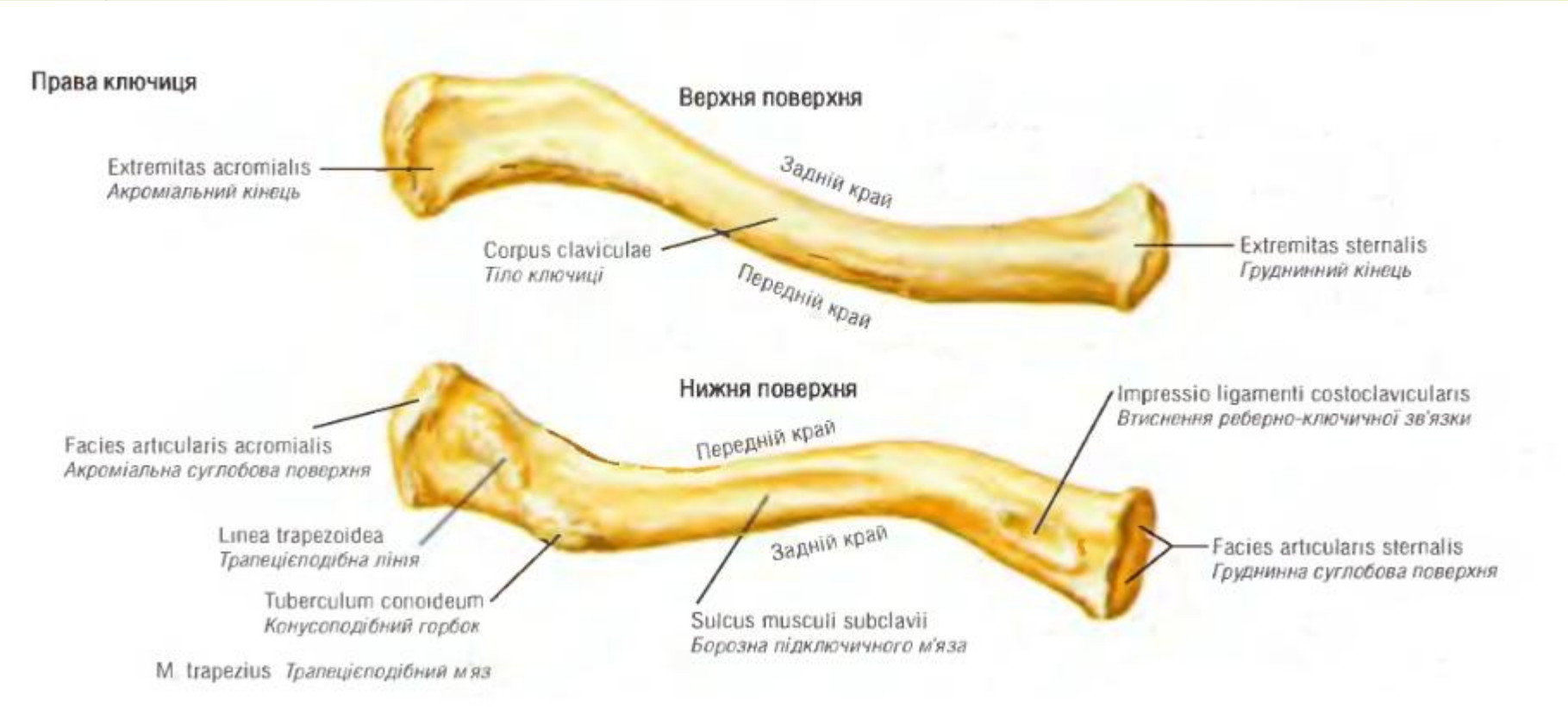
Права ключиця
Верхня поверхня
Extremitas acromialis
Акроміальний кінець
Задній край
Corpus claviculae
Тіло ключиці
Передній край
Extremitas sternalis
Грудинний кінець
Нижня поверхня
Impressio ligamenti costoclavicularis
Втиснення реберно-ключичної зв'язки
Facies articularis acromialis
Акроміальна суглобова поверхня
Передній край
Linea trapezoidea
Трапецієподібна лінія
Задній край
Facies articularis sternalis
Грудинна суглобова поверхня
Tuberculum conoideum
Конусоподібний горбок
Sulcus musculi subclavii
Борозна підключичного м'яза
M. trapezius Трапецієподібний м'яз

- При переломі ребер був травмований передній драбинчастий м'яз. Яке це ребро?

- A. I
- B. II
- C. III
- D. XI
- E. X

A.I

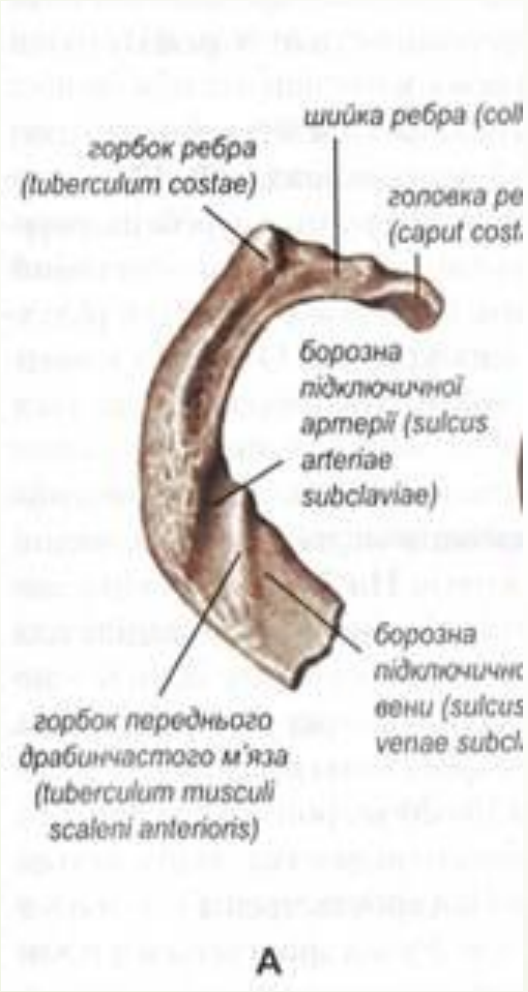
шийка ребра (coll
горбок ребра
(tuberculum costae)
головка ре
(caput cost
борозна
підключичної
артерії (sulcus
arteriae
subclaviae)
борозна
підключично
вени (sulcus
venae subcl
горбок переднього
драбинчастого м'яза
(tuberculum musculi
scaleni anterioris)
A

- У чоловіка внаслідок травми виявлено розрив дзьобоподібно-ключичної зв'язки. Яка кістка ушкоджена?

- A.Лопатка
- B.Ребро
- C.Груднина
- D.Плечова кістка
- E.Хребець

А.Лопатка

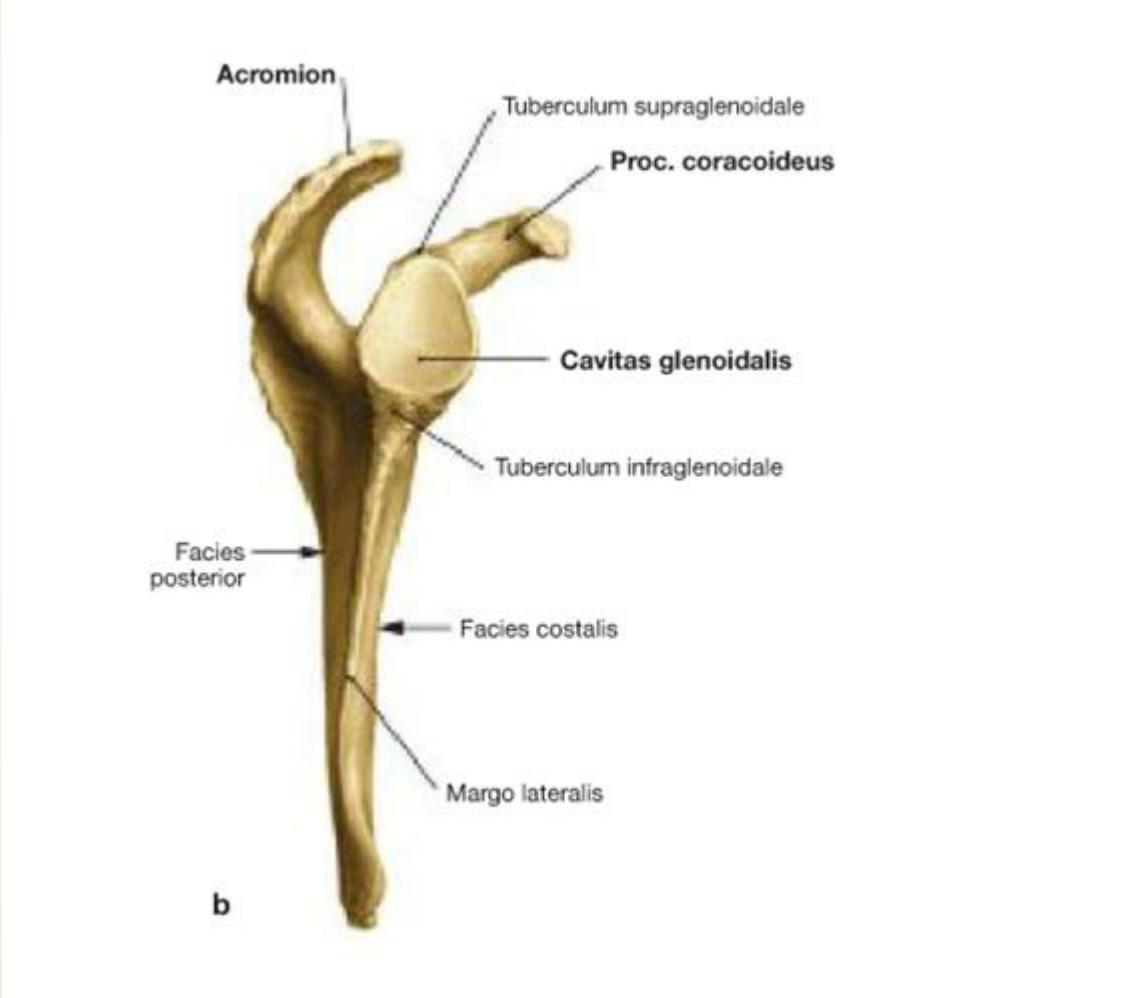
Acromion
Tuberculum supraglenoidale
Proc. coracoideus
Cavitas glenoidalis
Tuberculum infraglenoidale
Facies posterior
Facies costalis
Margo lateralis
b

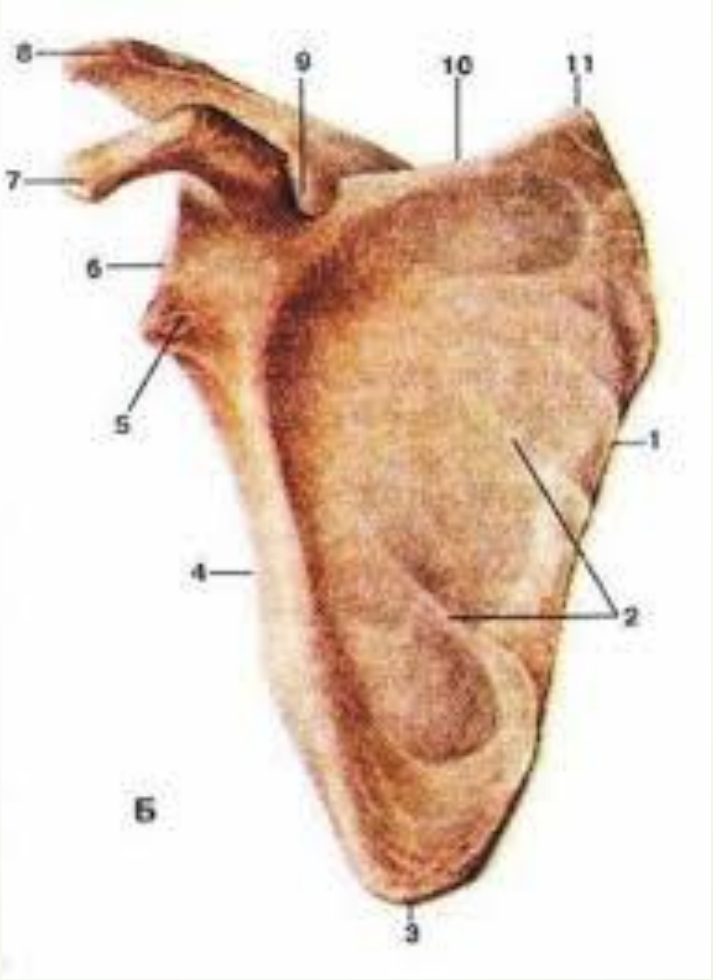

- У чоловіка внаслідок травми виявлено перелом дзьобоподібного відростка. Яка кістка ушкоджена?

- A.Лопатка
- B.Ребро
- C.Груднина
- D.Плечова кістка
- E.Хребець

А.Лопатка

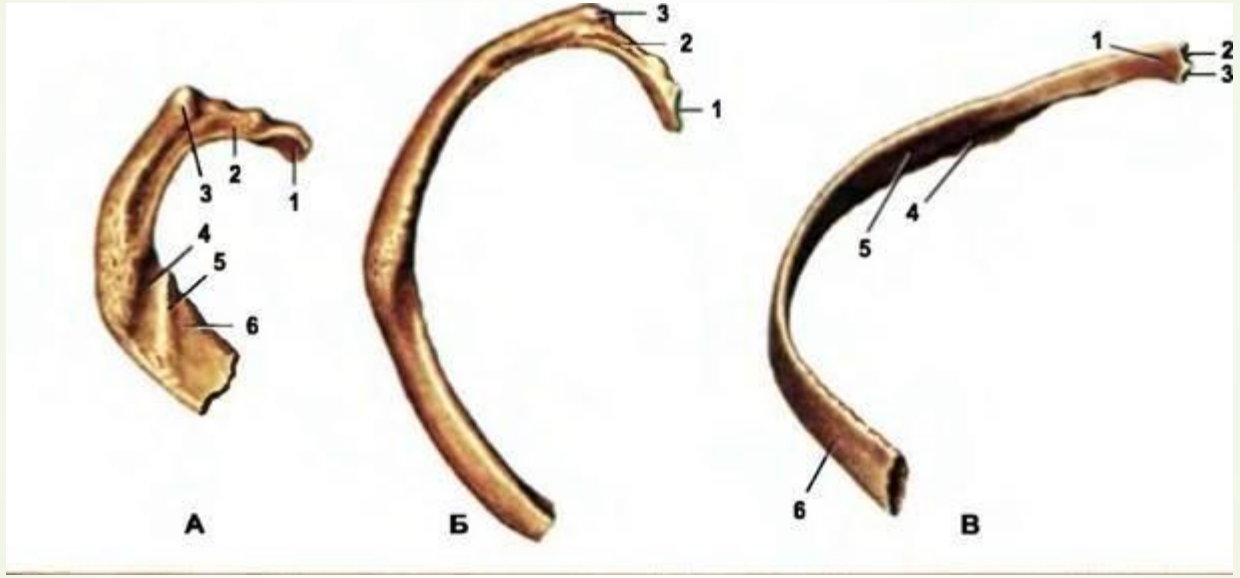

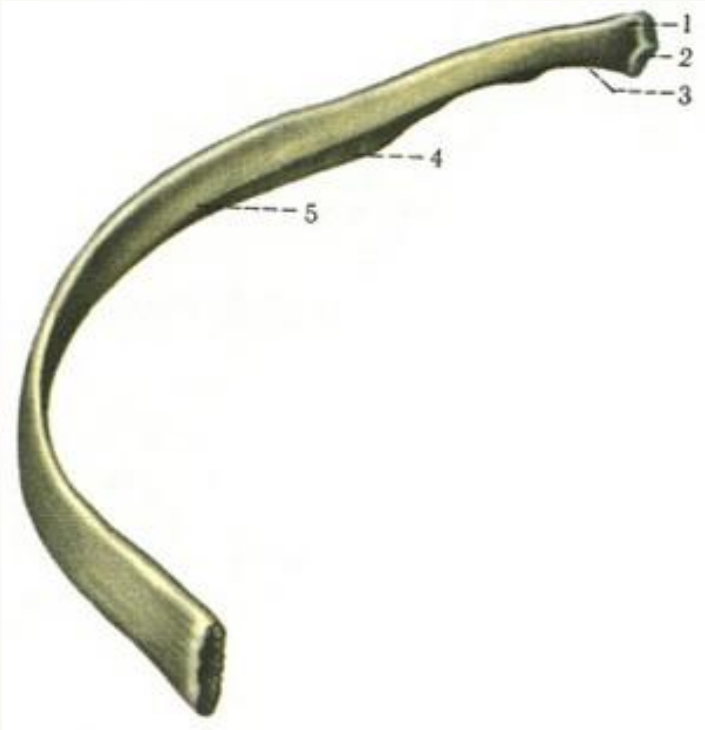

- Борозна ребра знаходиться:

- A.На нижньому краї
- B.На бічній поверхні
- C.В області шийки
- D.На верхньому краї
- E. На верхівці

- А.На нижньому краї